Une goutte, des frises…

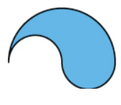

Pour obtenir chacune des frises suivantes, on a utilisé un seul motif, celui de la goutte suivante :

▶ Pour chaque frise, décrire la ou les transformation(s) appliquées à la goutte pour obtenir la frise.

Frise 1

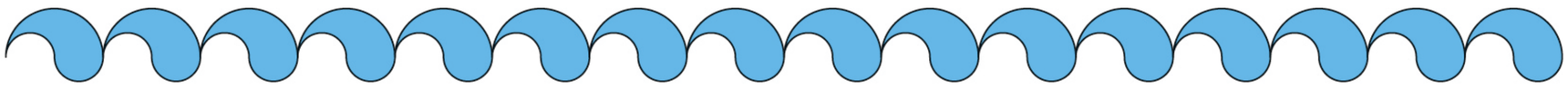

Frise 2

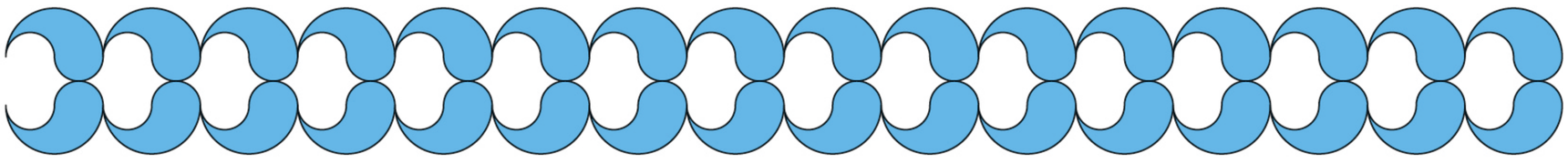

Frise 3

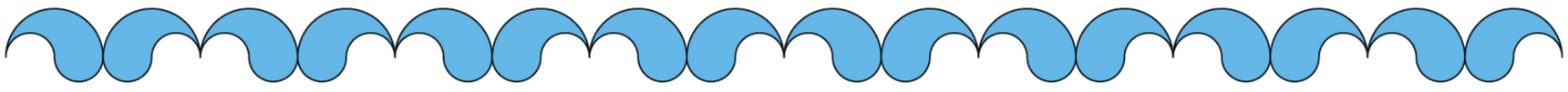

Frise 4

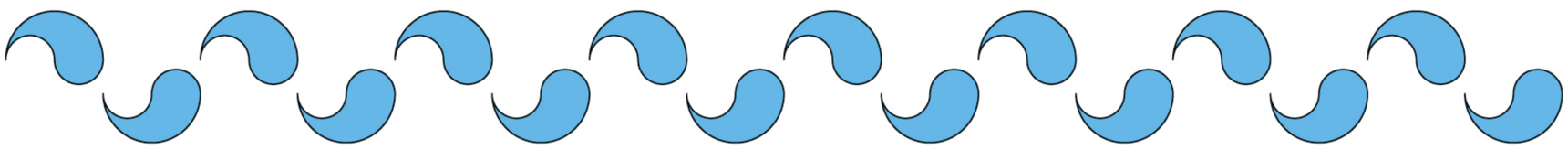

Frise 5

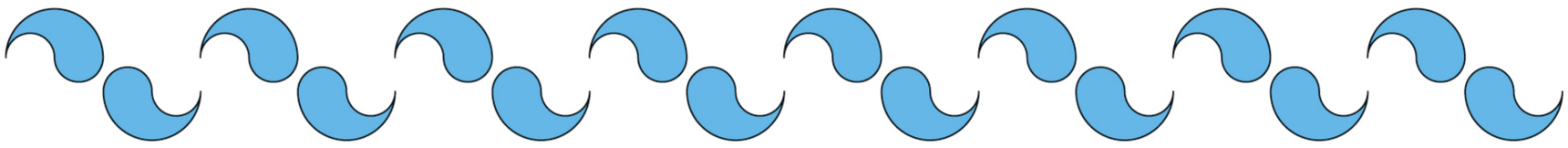

Frise 6

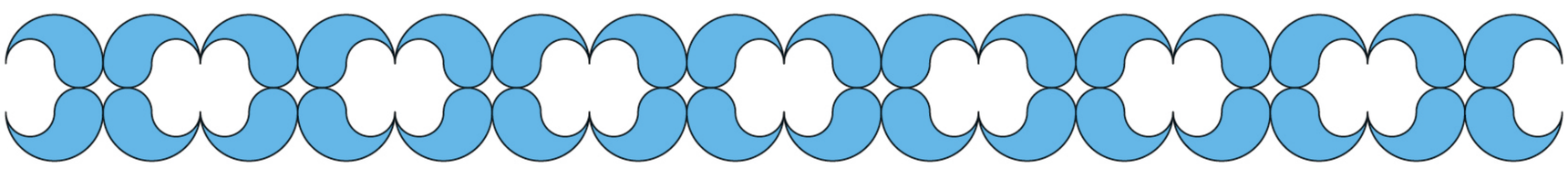

Frise 7

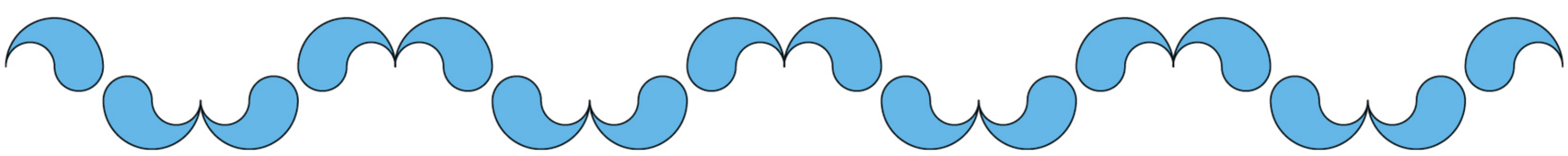

Faisons le bilan !

Quelles sont les caractéristiques des différentes transformations utilisées ?

Une goutte, des frises…

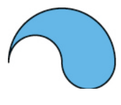

Pour obtenir chacune des frises suivantes, on a utilisé un seul motif, celui de la goutte suivante :

▶ Pour chaque frise, décrire la ou les transformation(s) appliquées à la goutte pour obtenir la frise.

Frise 1

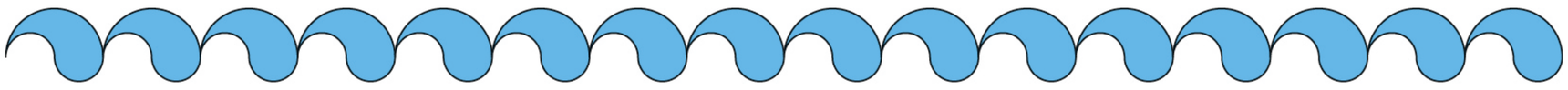

Frise 2

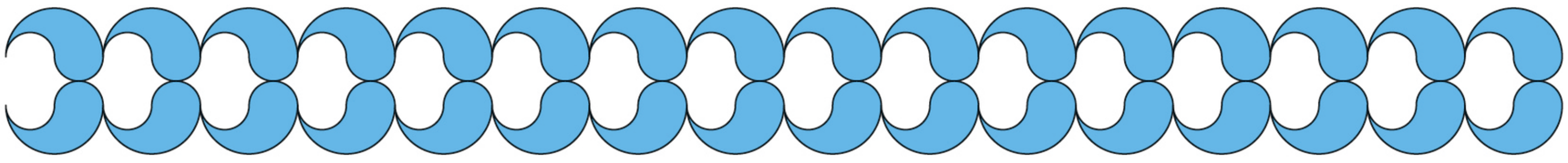

Frise 3

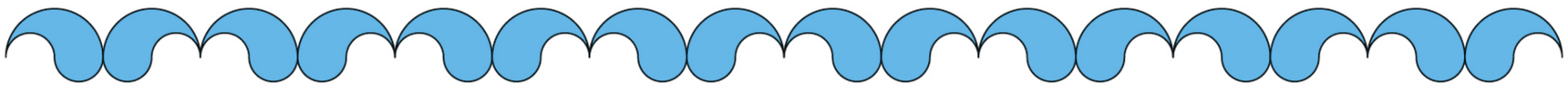

Frise 4

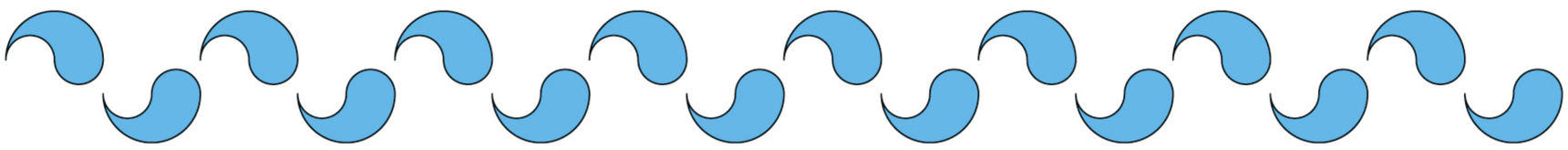

Frise 5

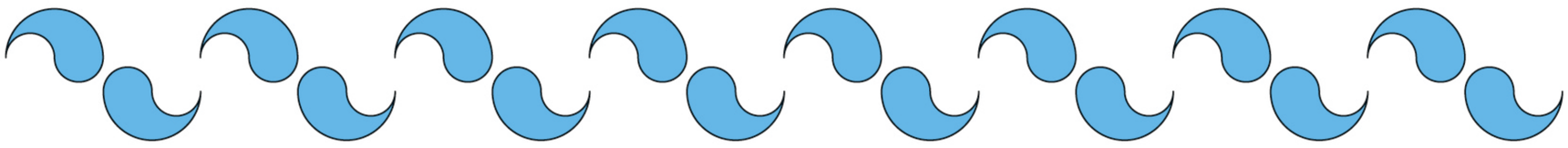

Frise 6

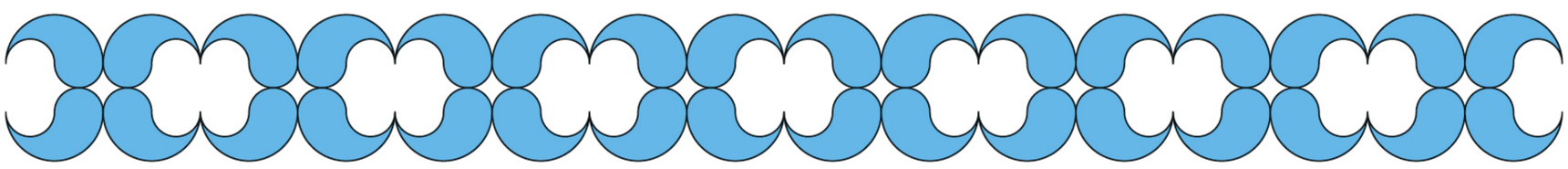

Frise 7

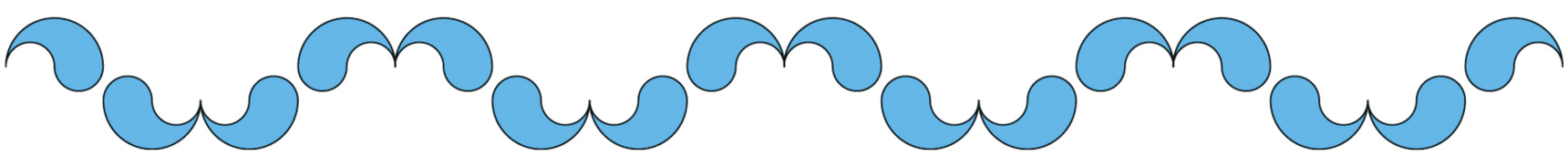

Faisons le bilan !

Quelles sont les caractéristiques des différentes transformations utilisées ?