GÉOMÉTRIE

Activité 1

Carré, milieux, diagonales

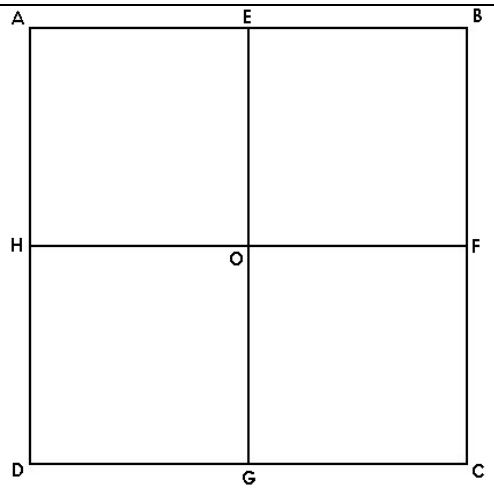

- **Suis le programme de construction et reproduis cette figure :**

1.

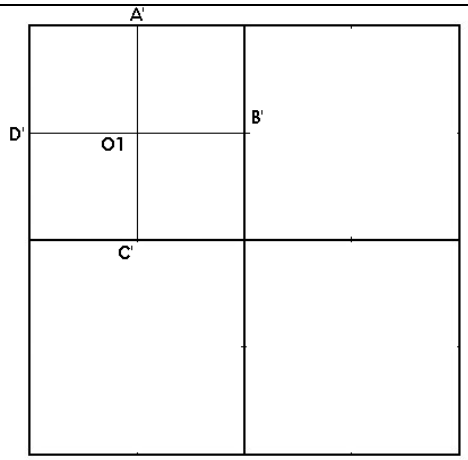

/ Sur le carré ABCD de 16 carreaux de côté, place les milieux de chaque côtés E, F, G et H. Trace les segments [EG] et [HF]. Place le point O au centre du carré.

2.

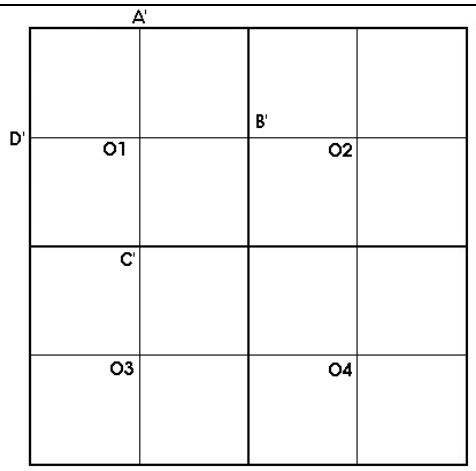

/ Refais la même chose dans le carré AEOH de 8 carreaux de côté.
Tu obtiens les nouveaux points A', B', C', D' et O1.

3.

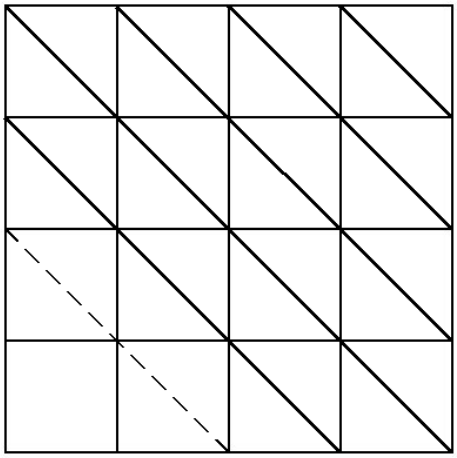

/ Refais la même chose dans les autres carrés.

4.

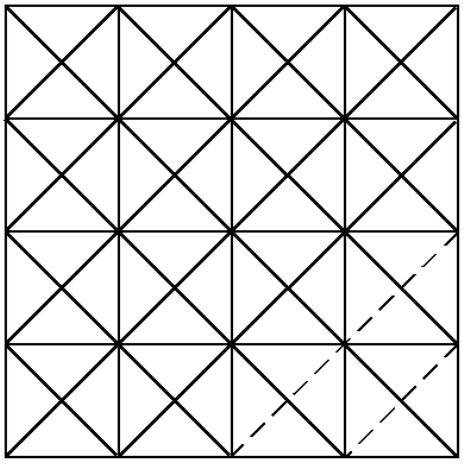

/ Trace les diagonales.

5.

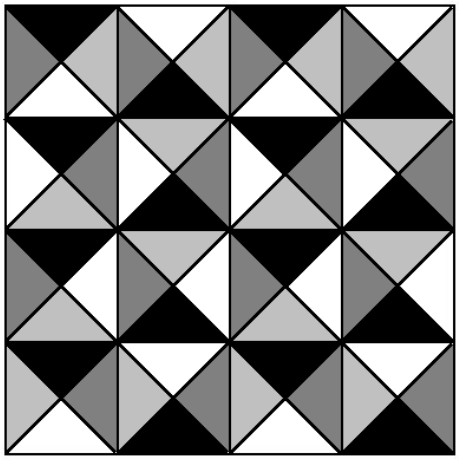

/ Trace les autres diagonales.

6./ Colorie.