Fiche 3 - Droites graduées et abscisse d'un point

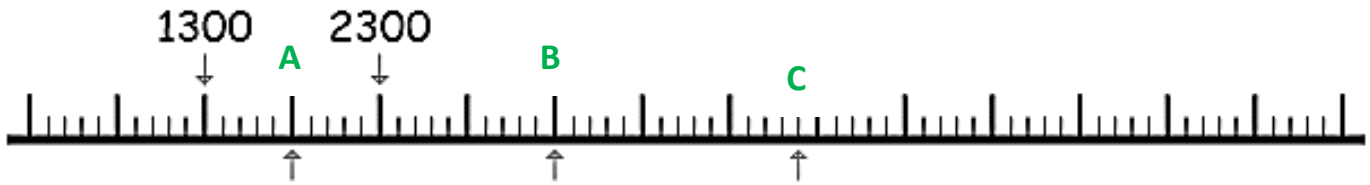

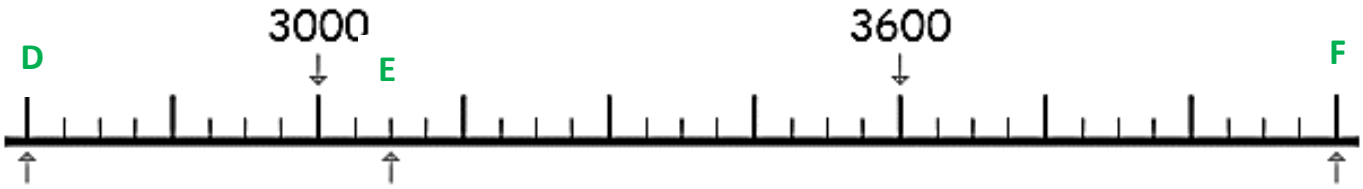

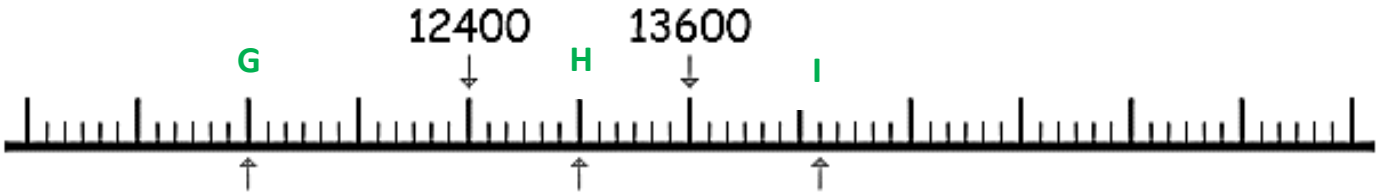

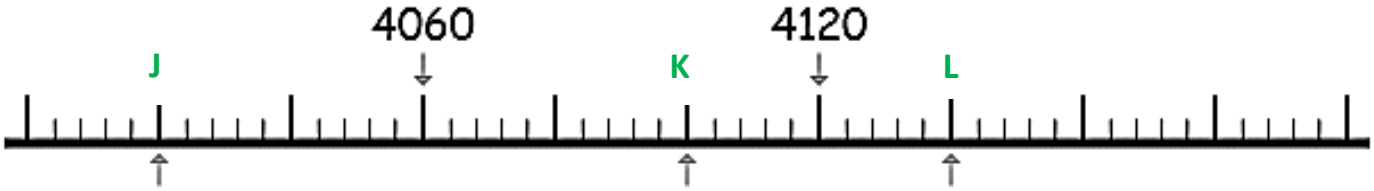

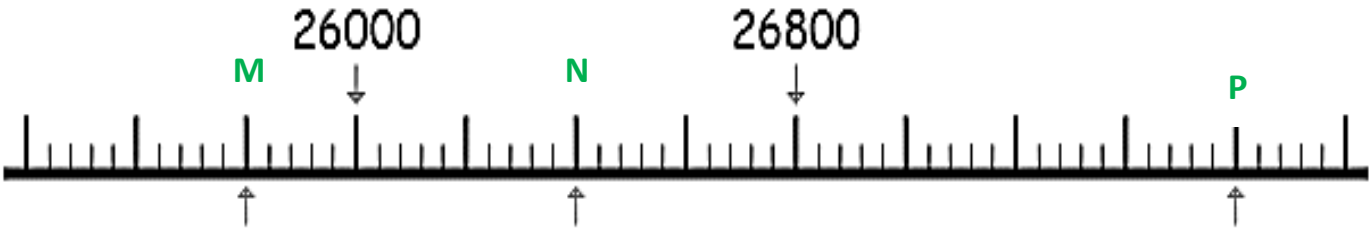

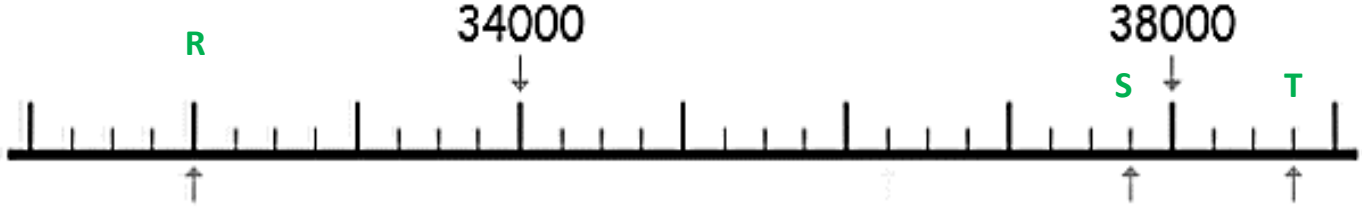

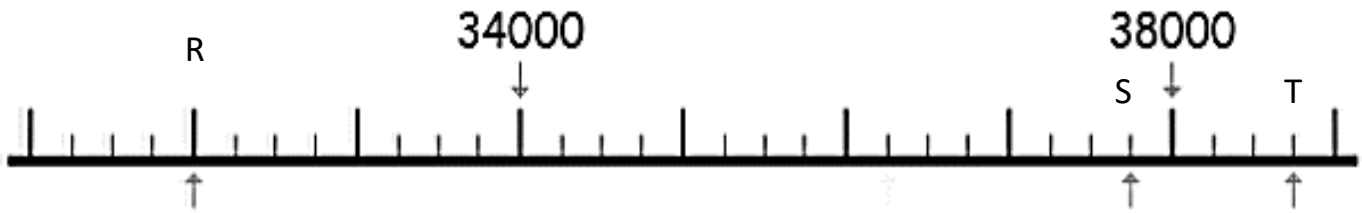

Donner les abscisses des points qui sont nommés sur les droites. Indique ton raisonnement sur chaque droite

Fiche 3 - Droites graduées et abscisse d'un point

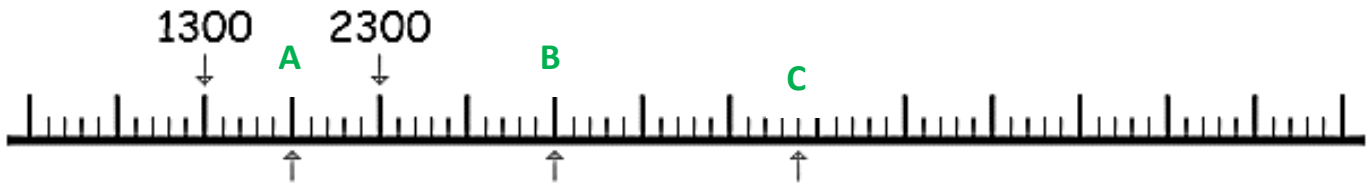

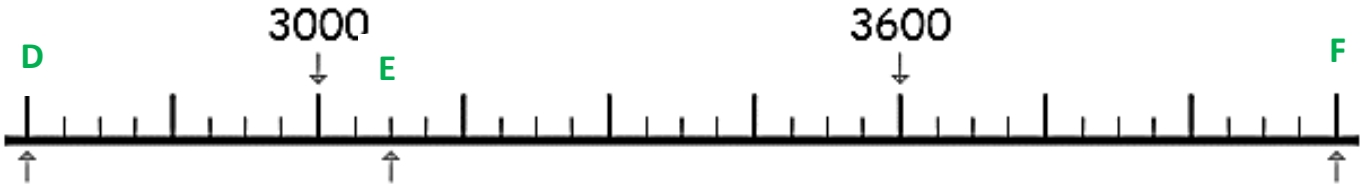

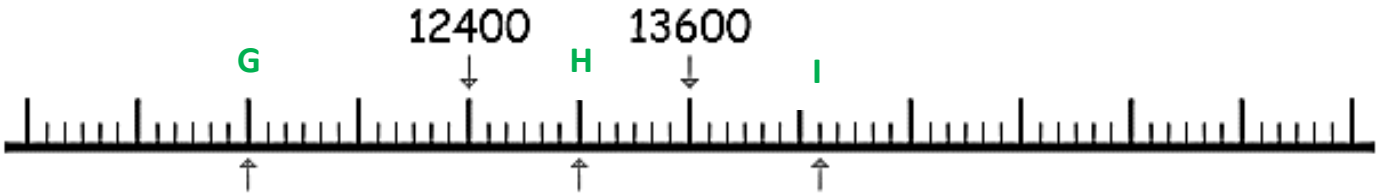

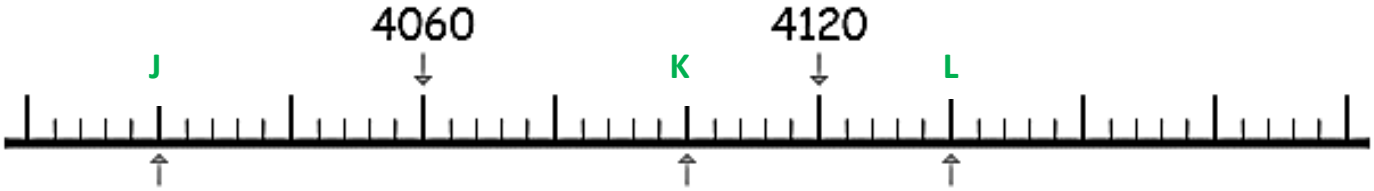

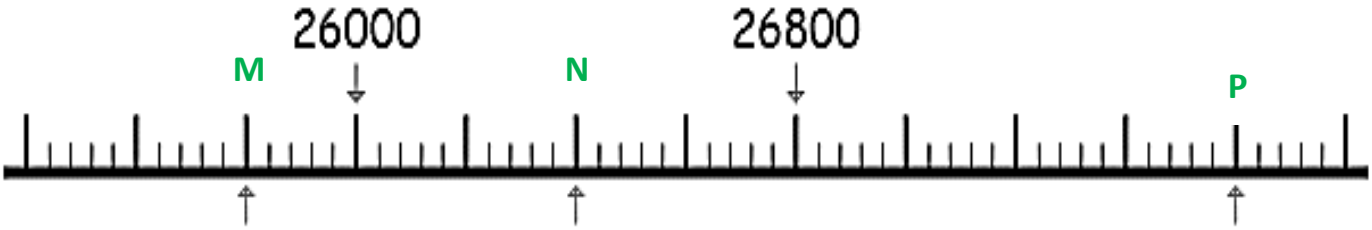

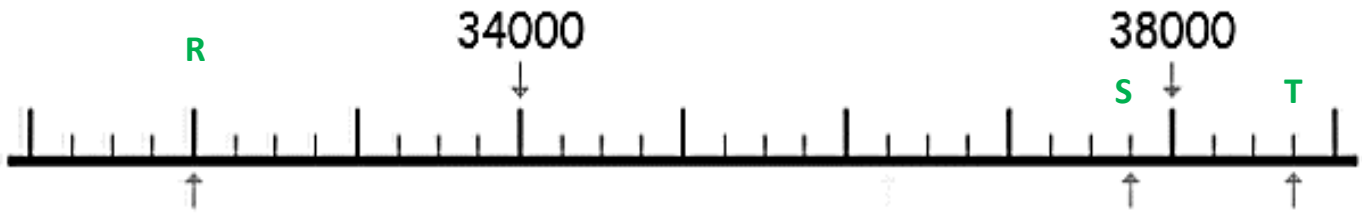

Donner les abscisses des points qui sont nommés sur les droites. Indique ton raisonnement sur chaque droite

R
34000
38000
S
T