Plan de Séance

Calculs du jour Jouer à Solveme

Fin de l'exercice brevet

Activité Celsius et Fahrenheit

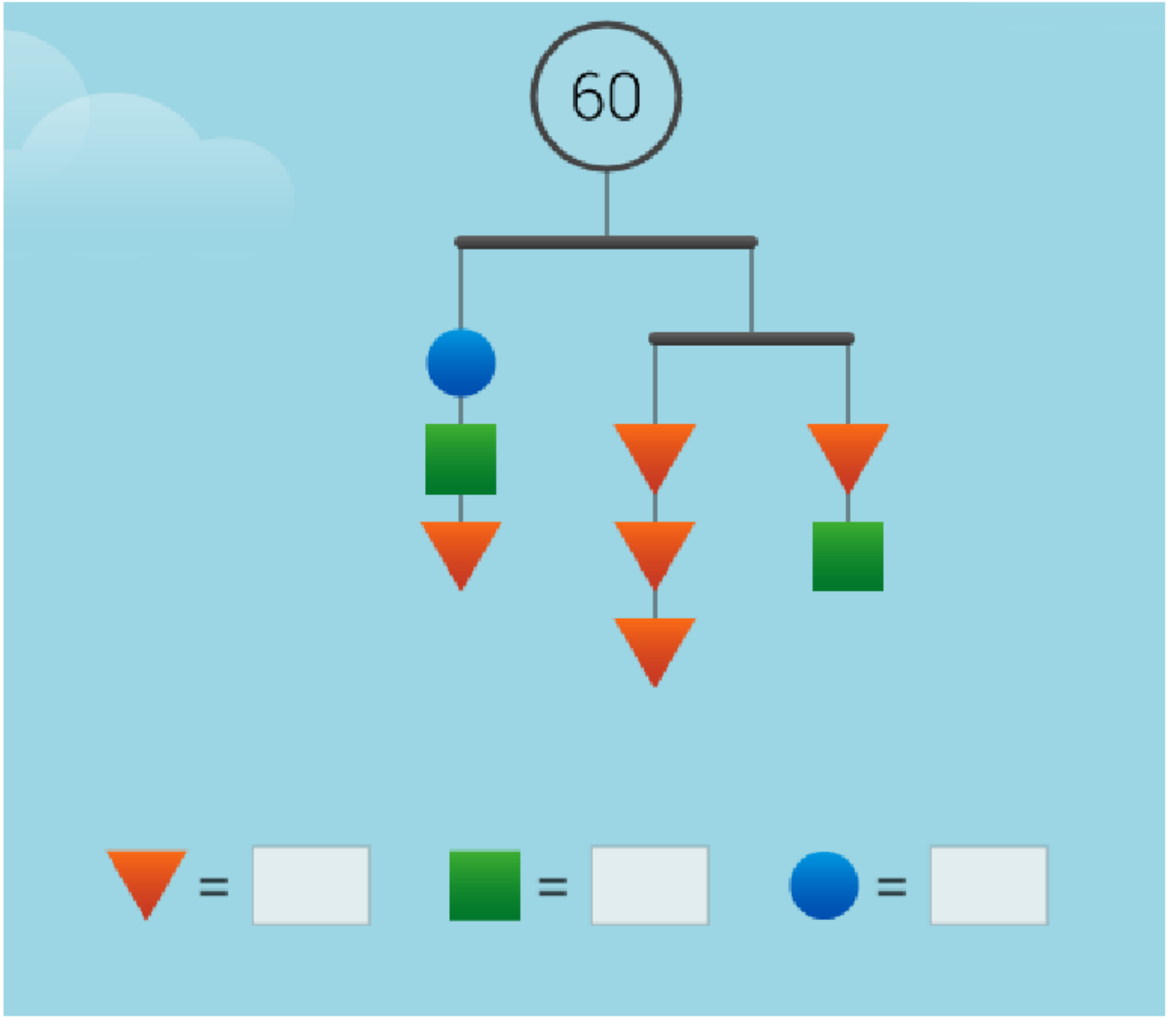
60
=
=
=

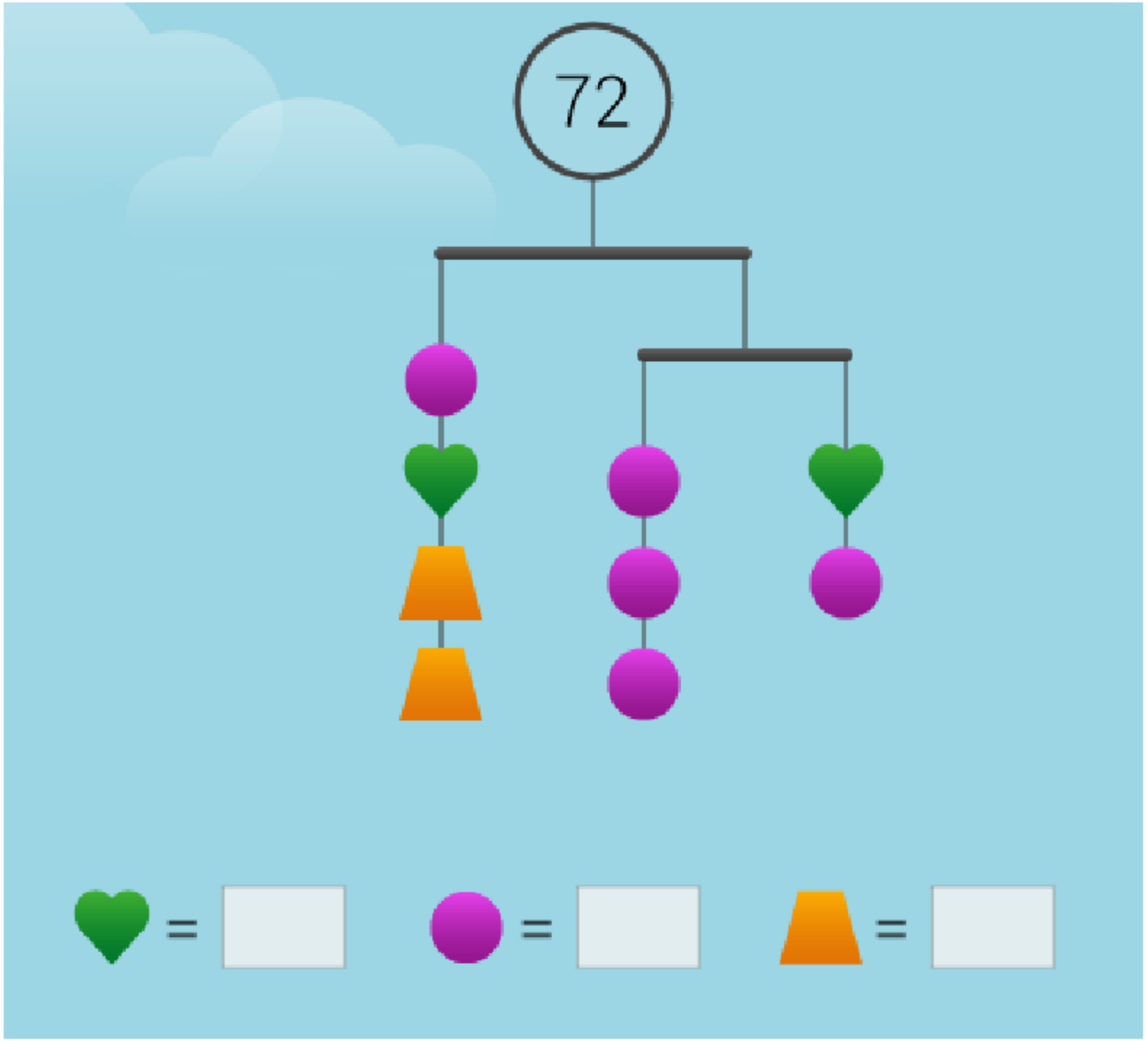
72
=
=
=

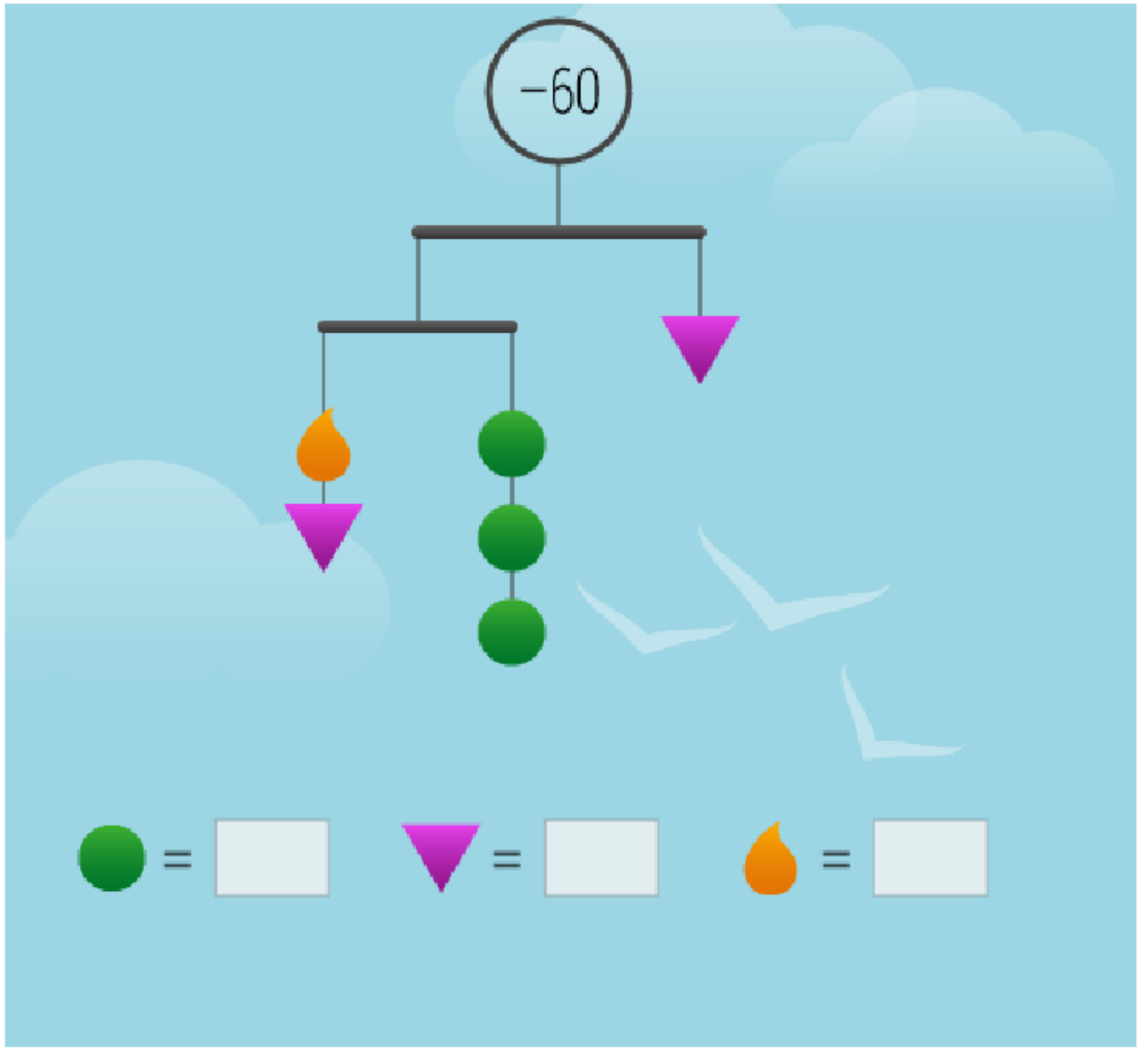
−60
=
=
=

Activité

ÉNONCÉ

En France, les températures sont mesurées en degrés Celsius noté °C.
Les pays anglo-saxons utilisent le degré Fahrenheit noté °F.
Si on connaît la mesure T en degrés Celsius d'une température, sa mesure T' en degrés Fahrenheit est donnée par la formule : $T' = T \times 1{,}8 + 32$.

1) À combien de degrés Fahrenheit correspond une température de – 4°C ?

2)

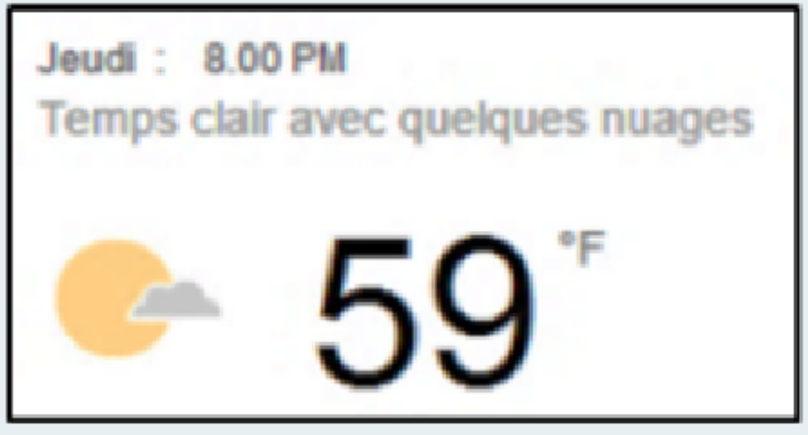

On lit le message suivant sur un site internet :

Quelle température afficherait un thermomètre français ?

3) Est-il possible que deux thermomètres, placés au même endroit, l'un gradué en degrés Celsius et l'autre en degrés Fahrenheit affichent au même moment la même température ?