PHYSIQUE-CHIMIE 6ème	E. GEOFFROY
NOM : Prénom :	« Calcul la vitesse 1 »

<u>Exercice</u> : Caler les vitesses ci-dessous.

1.

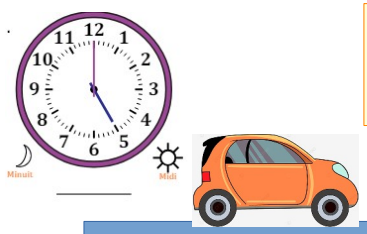

Vitesse =

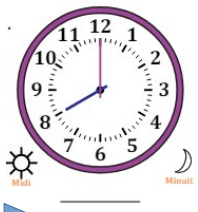

……. heures

1 300 kilomètres

2.

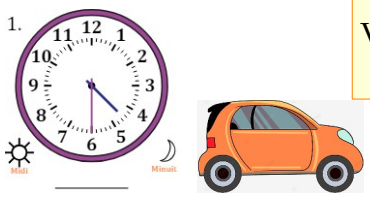

Vitesse =

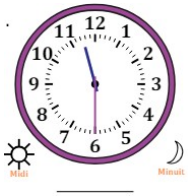

……. heures

900 kilomètres

3.

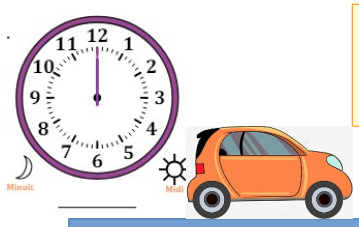

Vitesse =

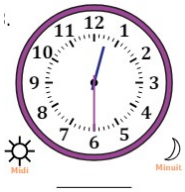

……. heures
(Attention 30 minutes = 0,5 heure)

1 560 kilomètres

4.

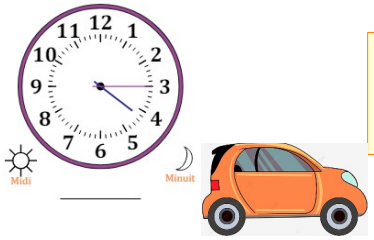

Vitesse =

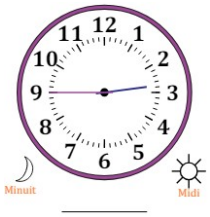

……. heures
(Attention 15 minutes = 15/60 = 0,25 heure)

640 kilomètres

5.

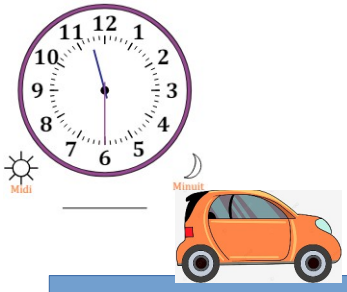

Vitesse =

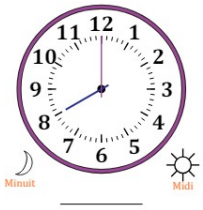

……. heures
(Attention 15 minutes = 15/60 = 0,25 heure)

865kilomètres