ОПРЕДЕЛЯЕМ КОЛИЧЕСТВО

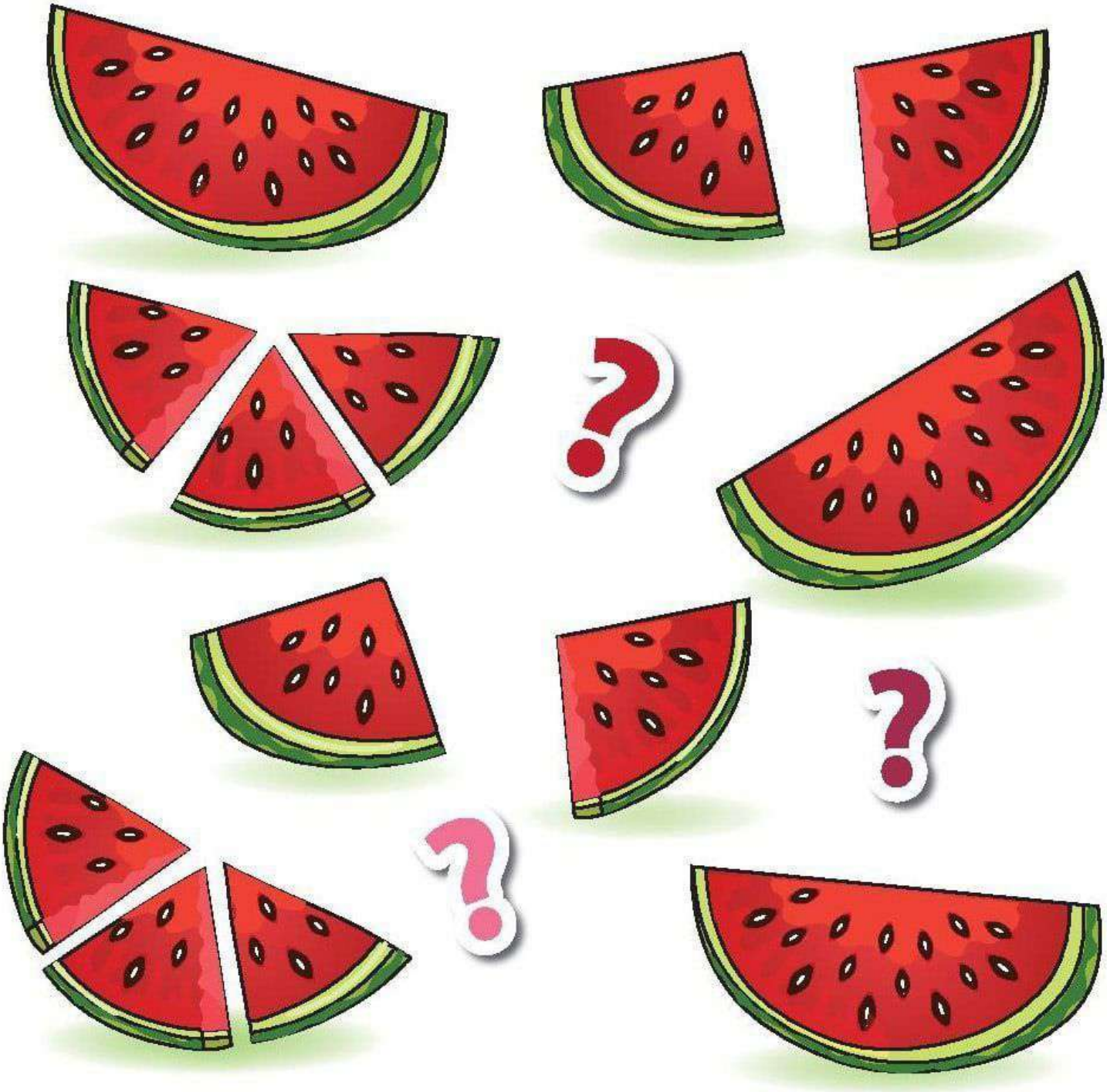

Сколько всего ломтиков арбуза на картинке?
Посчитай и напиши ответ в ячейке.

Всего ломтиков арбуза:

ОПРЕДЕЛЯЕМ КОЛИЧЕСТВО

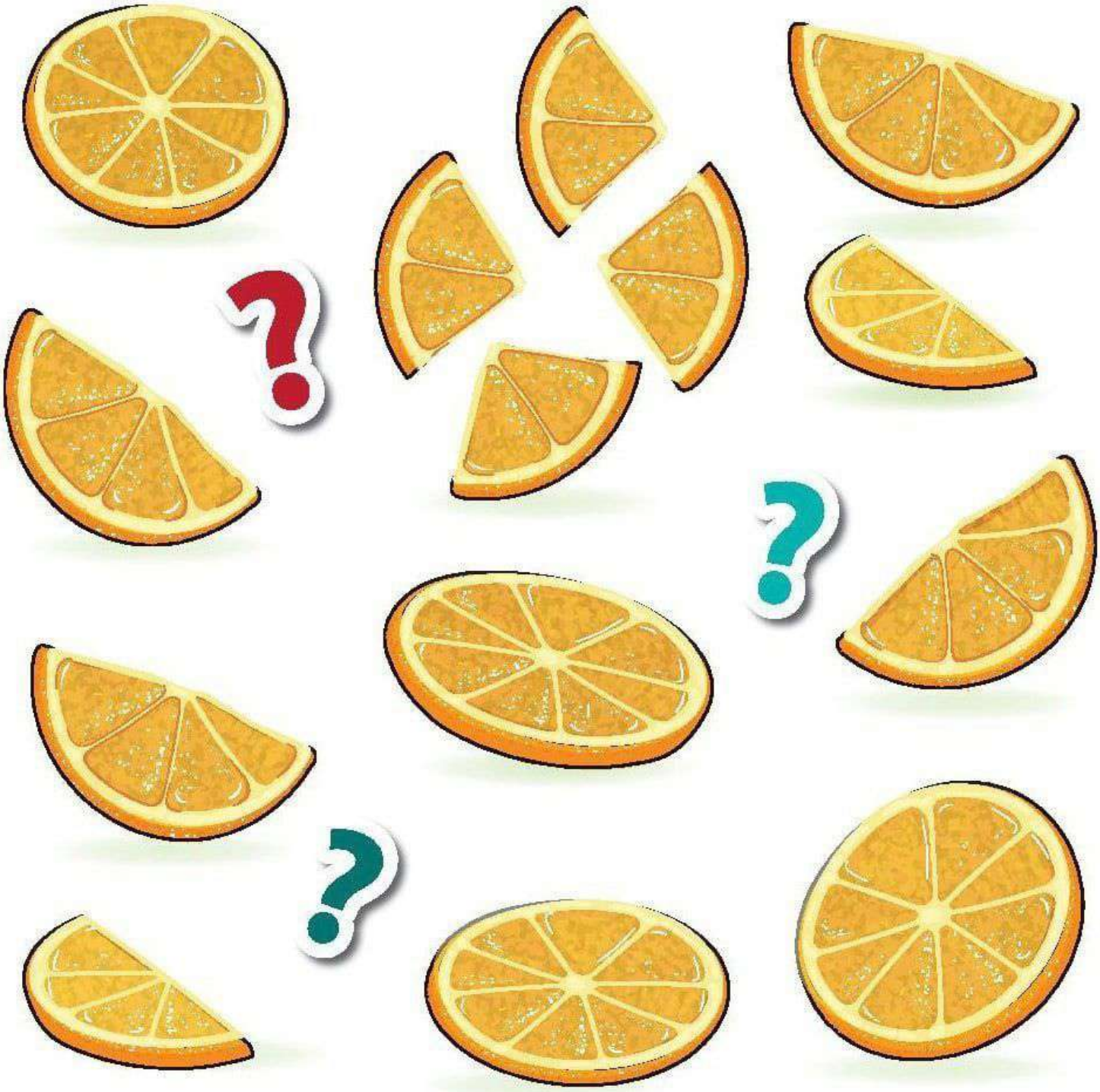

Сколько всего кружочков апельсина на картинке?
Посчитай и напиши ответ в ячейке.

Всего кружочков апельсина:

ОПРЕДЕЛЯЕМ **КОЛИЧЕСТВО**

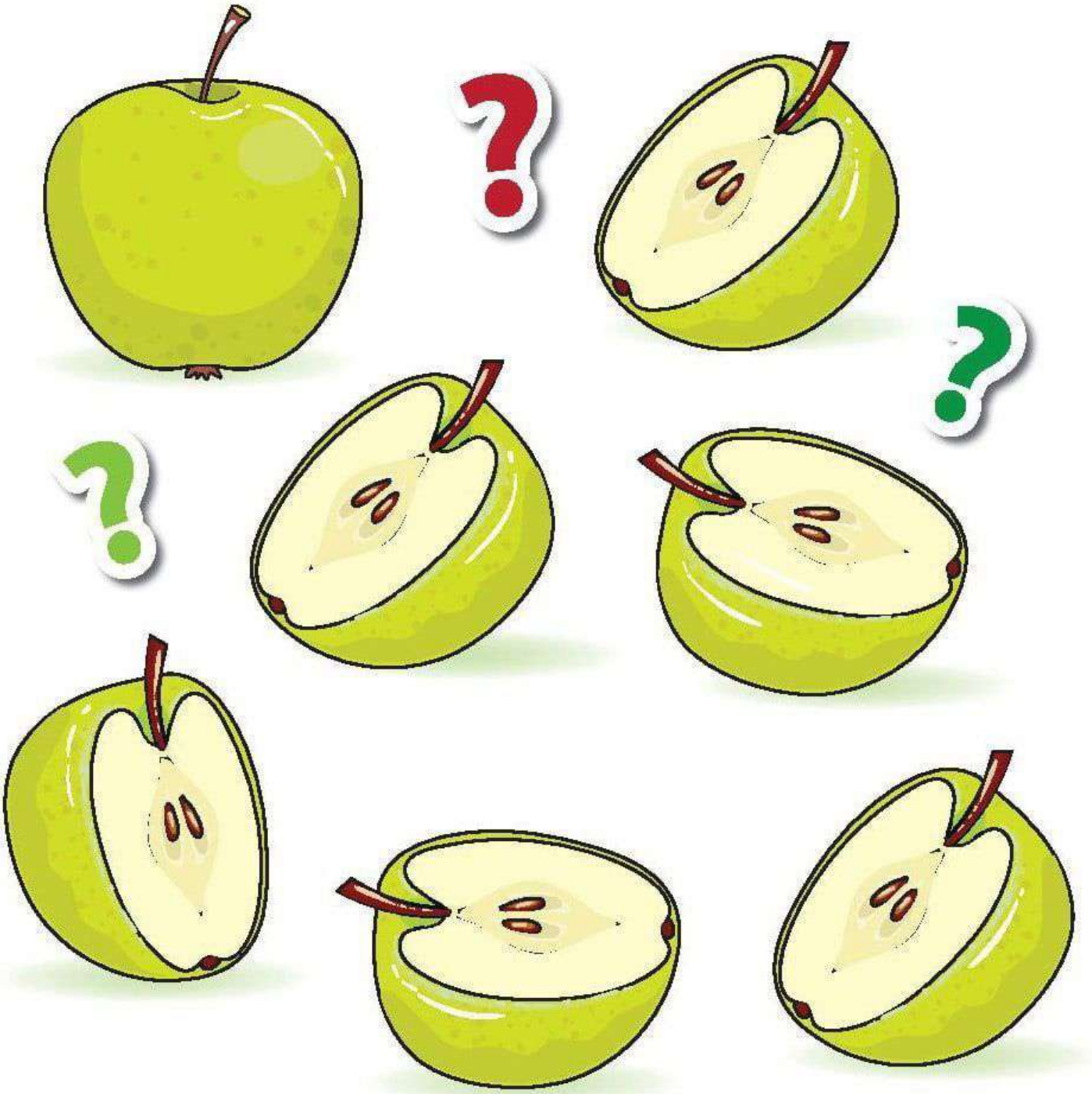

Сколько всего яблок на картинке? Посчитай и напиши ответ в ячейке.

Всего яблок:

ОПРЕДЕЛЯЕМ **КОЛИЧЕСТВО**

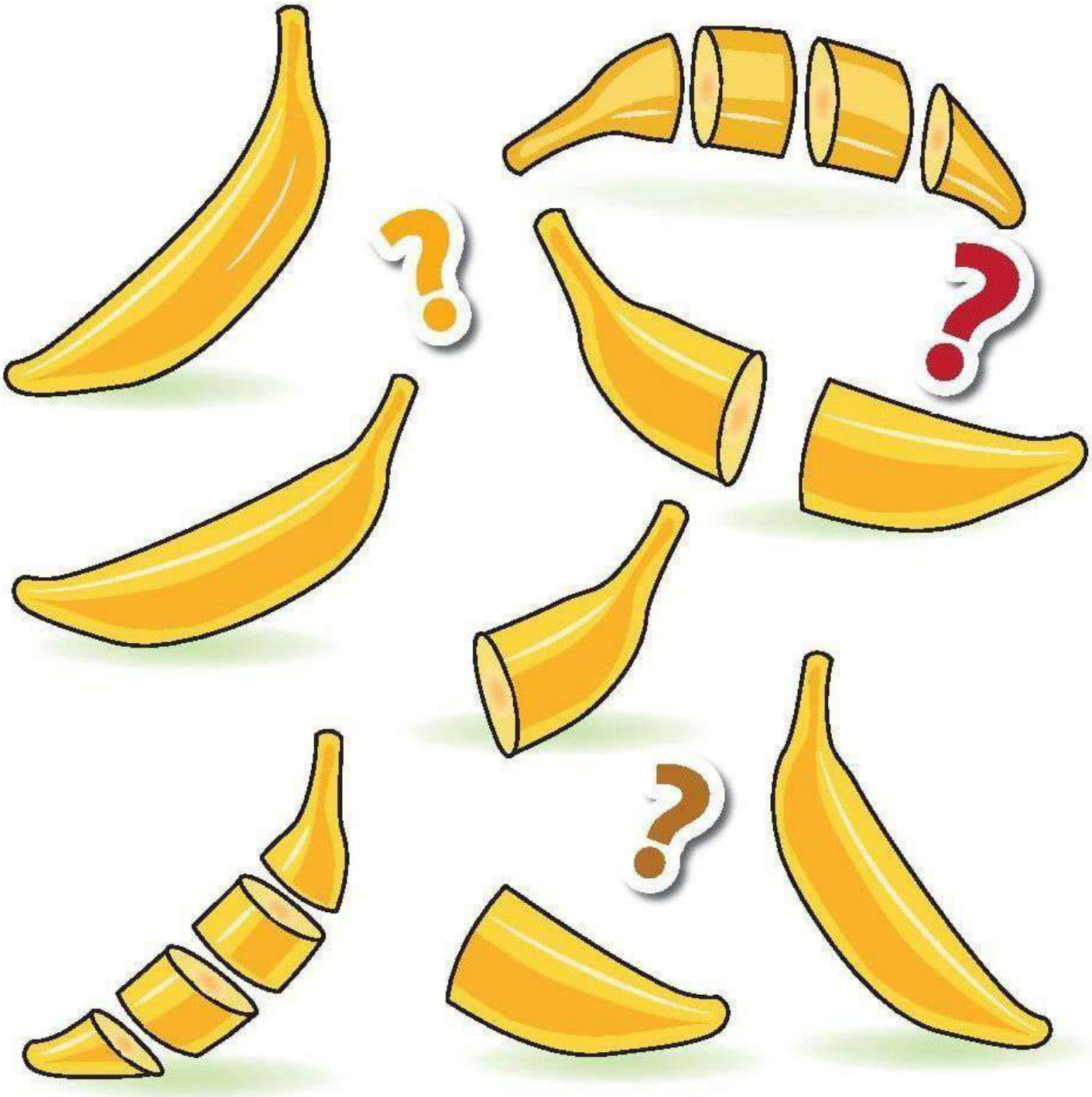

Сколько всего бананов на картинке? Посчитай и напиши ответ в ячейке.

Всего бананов:

ОПРЕДЕЛЯЕМ **КОЛИЧЕСТВО**

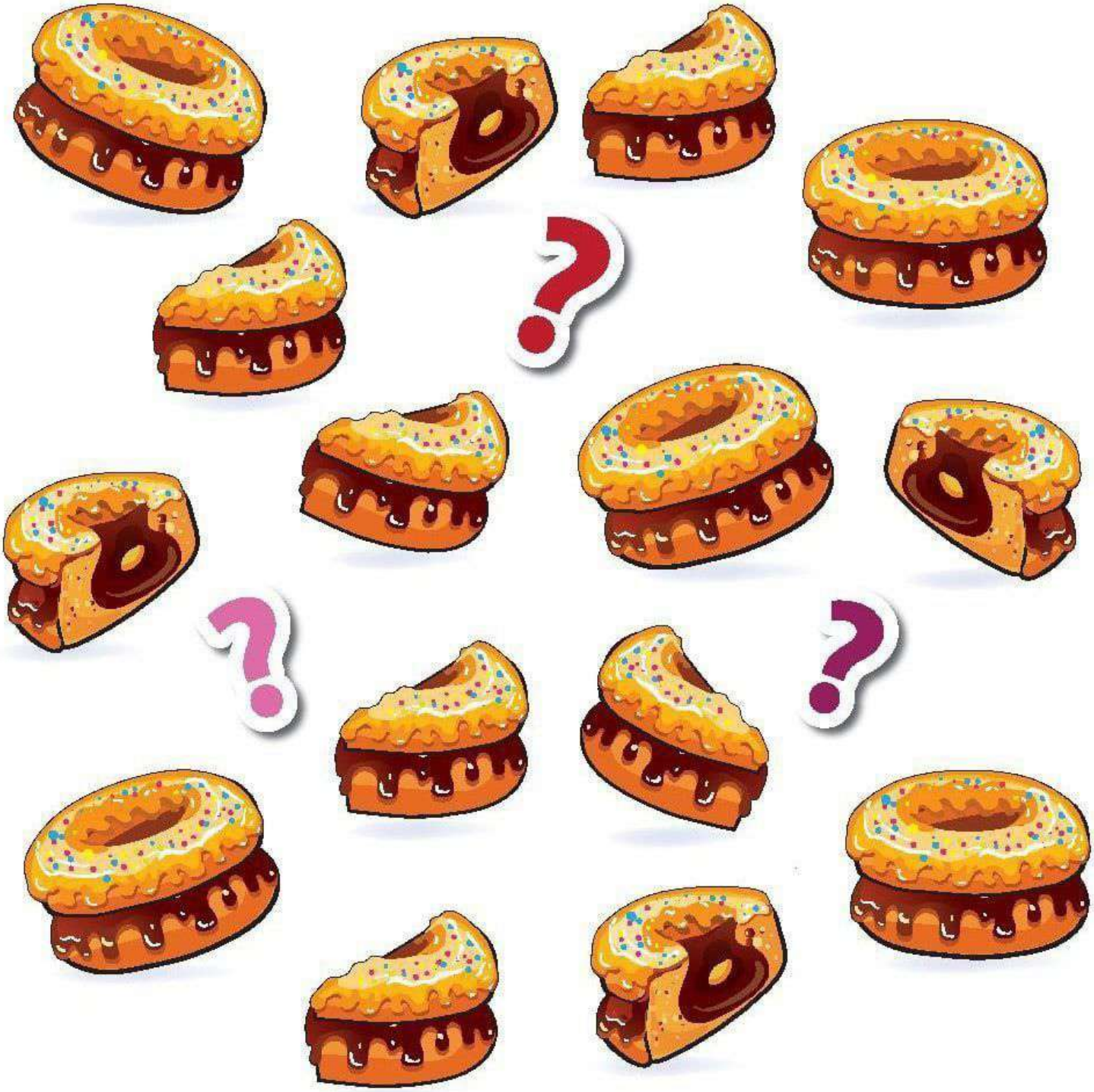

Сколько всего пончиков на картинке? Посчитай и напиши ответ в ячейке.

Всего пончиков:

ОПРЕДЕЛЯЕМ КОЛИЧЕСТВО

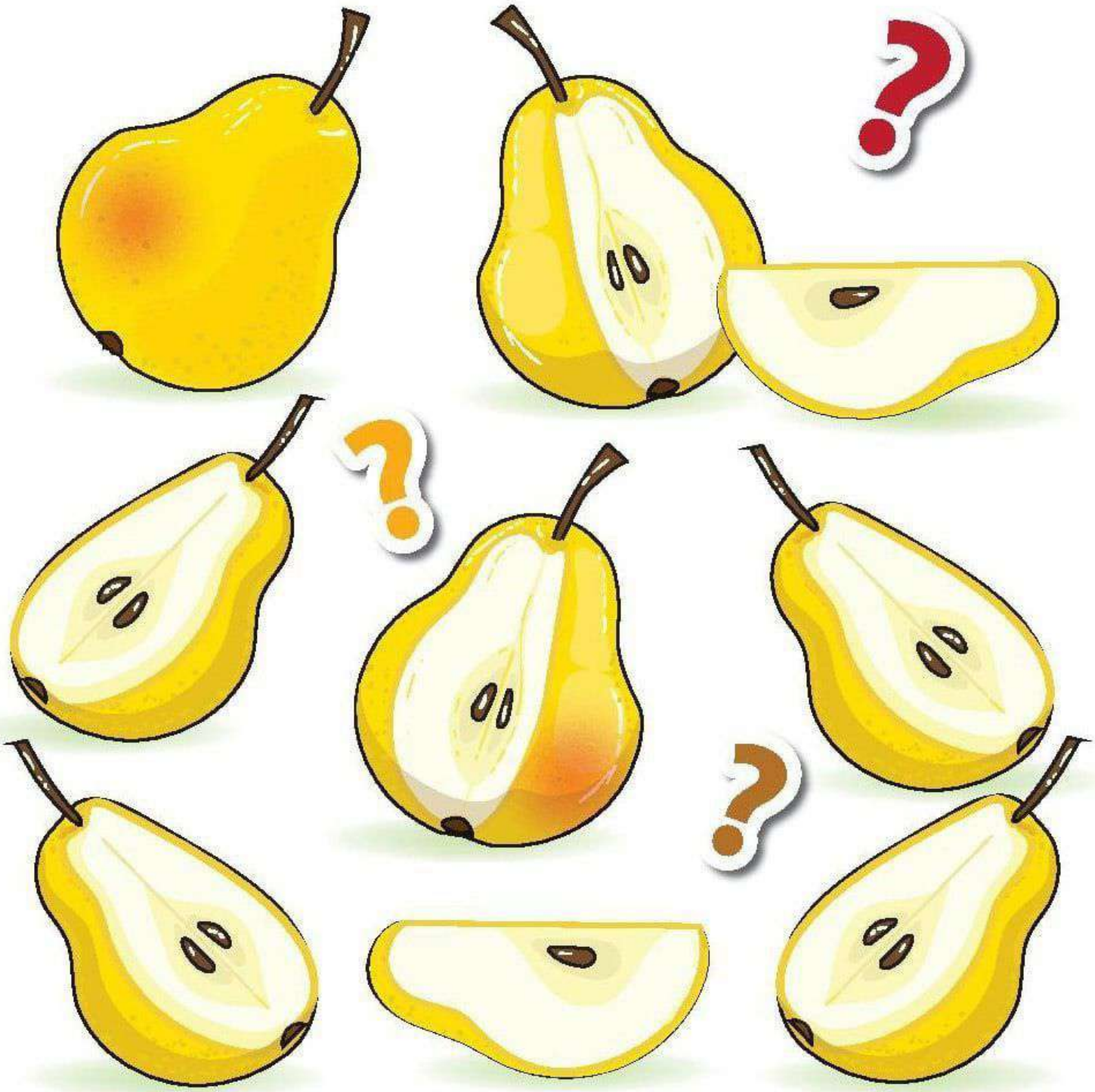

Сколько всего груш на картинке? Посчитай и напиши ответ в ячейке.

Всего груш:

ОПРЕДЕЛЯЕМ **КОЛИЧЕСТВО**

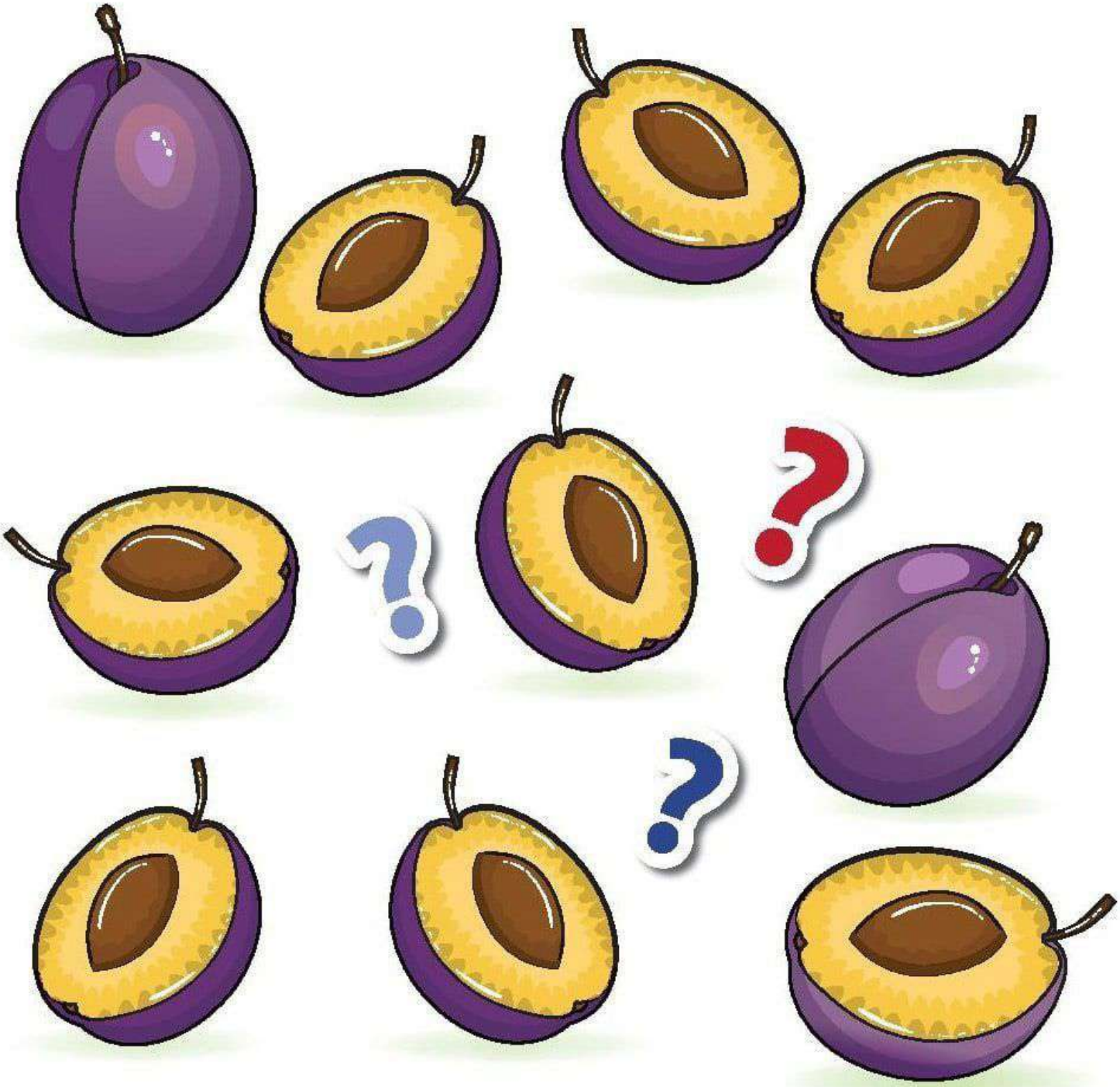

Сколько всего слив на картинке? Посчитай и напиши ответ в ячейке.

Всего слив:

ОПРЕДЕЛЯЕМ **КОЛИЧЕСТВО**

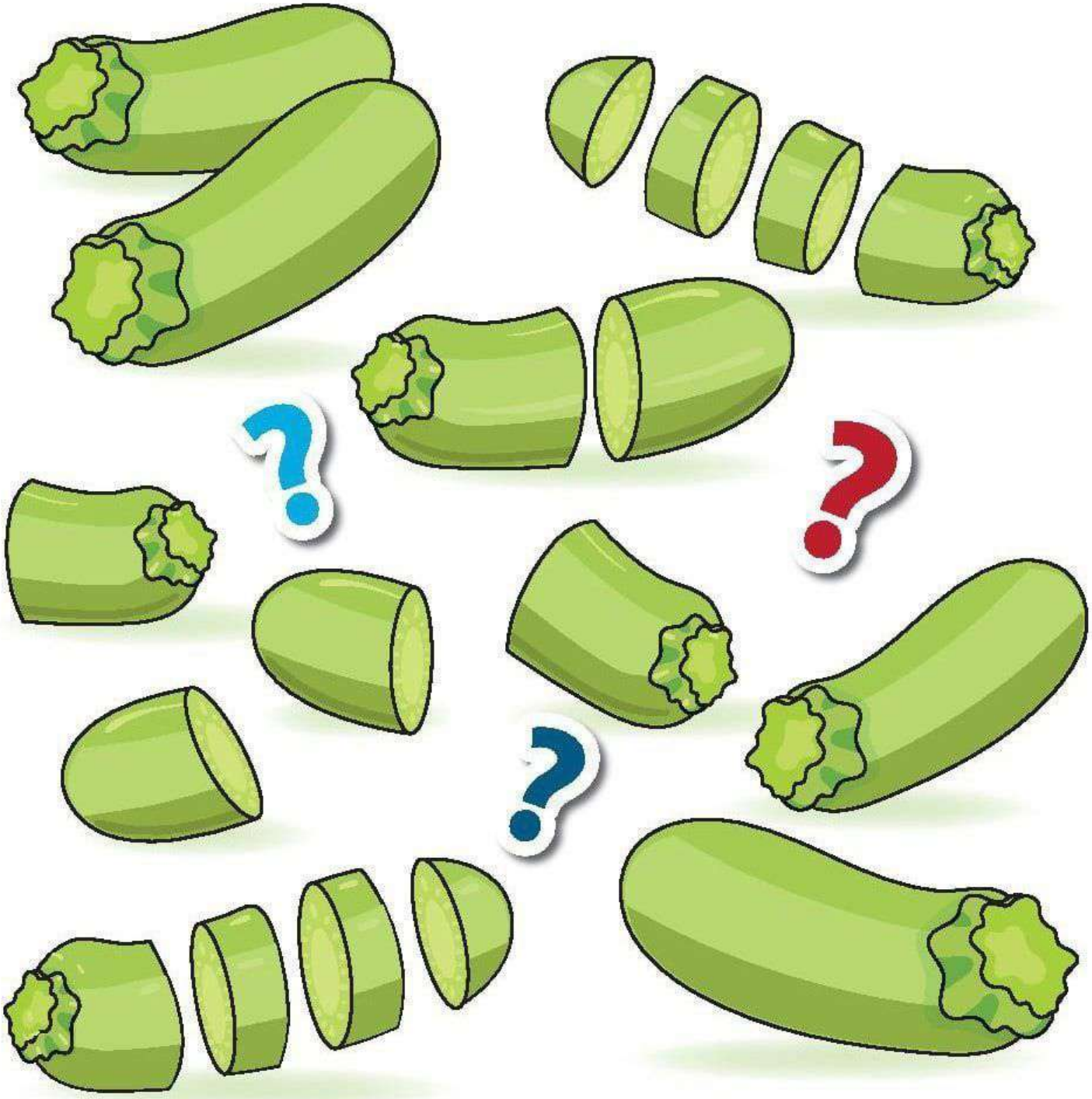

Сколько всего кабачков на картинке? Посчитай и напиши ответ в ячейке.

Всего кабачков: