POS I

Alat Reproduksi Wanita

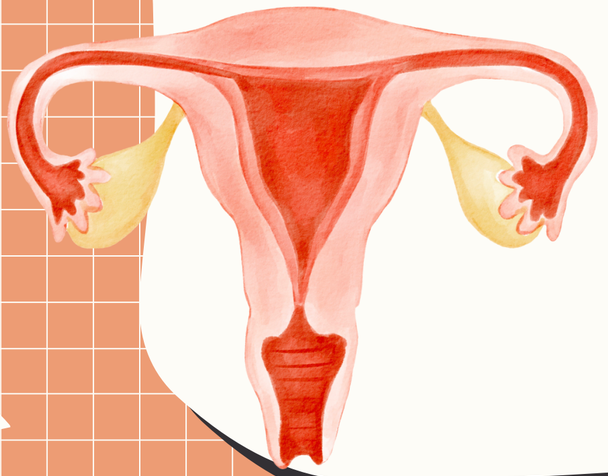

POS 2

Alat Reproduksi Laki-Laki

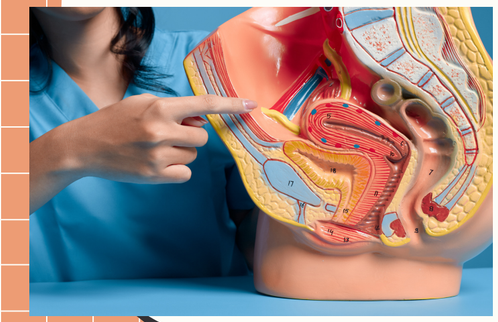

POS 3

MENSTRUASI DAN Alat Kontrasepsi

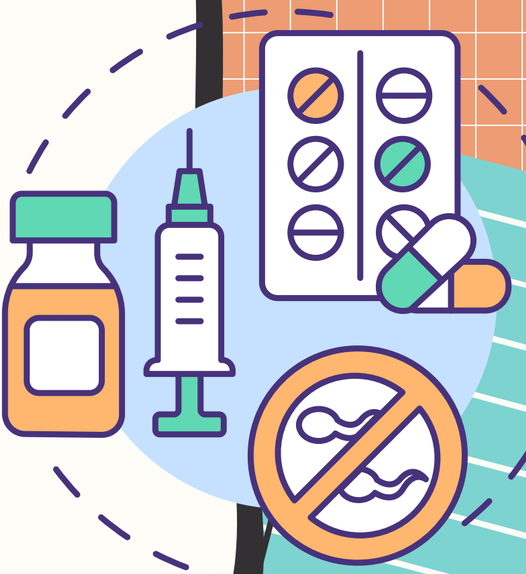

POS 4

Pencegahan Penyakit

tugas 1

Nyanyikan Lagu berikut
Garuda di dadaku
garuda kebanggaanku
kuyakin hari ini
pasti menang

tugas 2

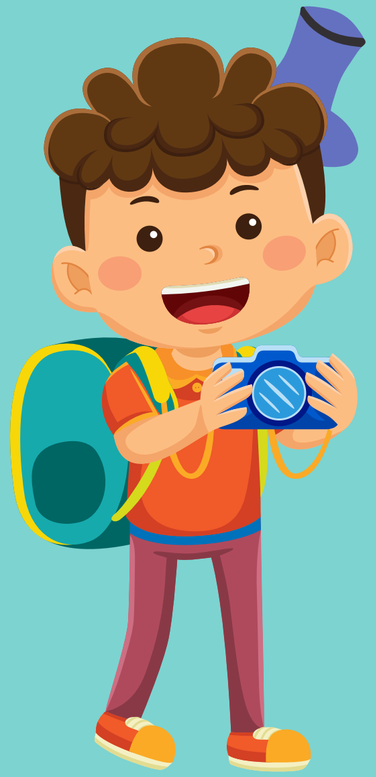

Tuliskan Alat Reproduksi laki-laki dari dalam keluar

IDENTIFIKASIKAN ALAT REPRODUKSI LAKI-LAKI BERIKUT

tugas 3

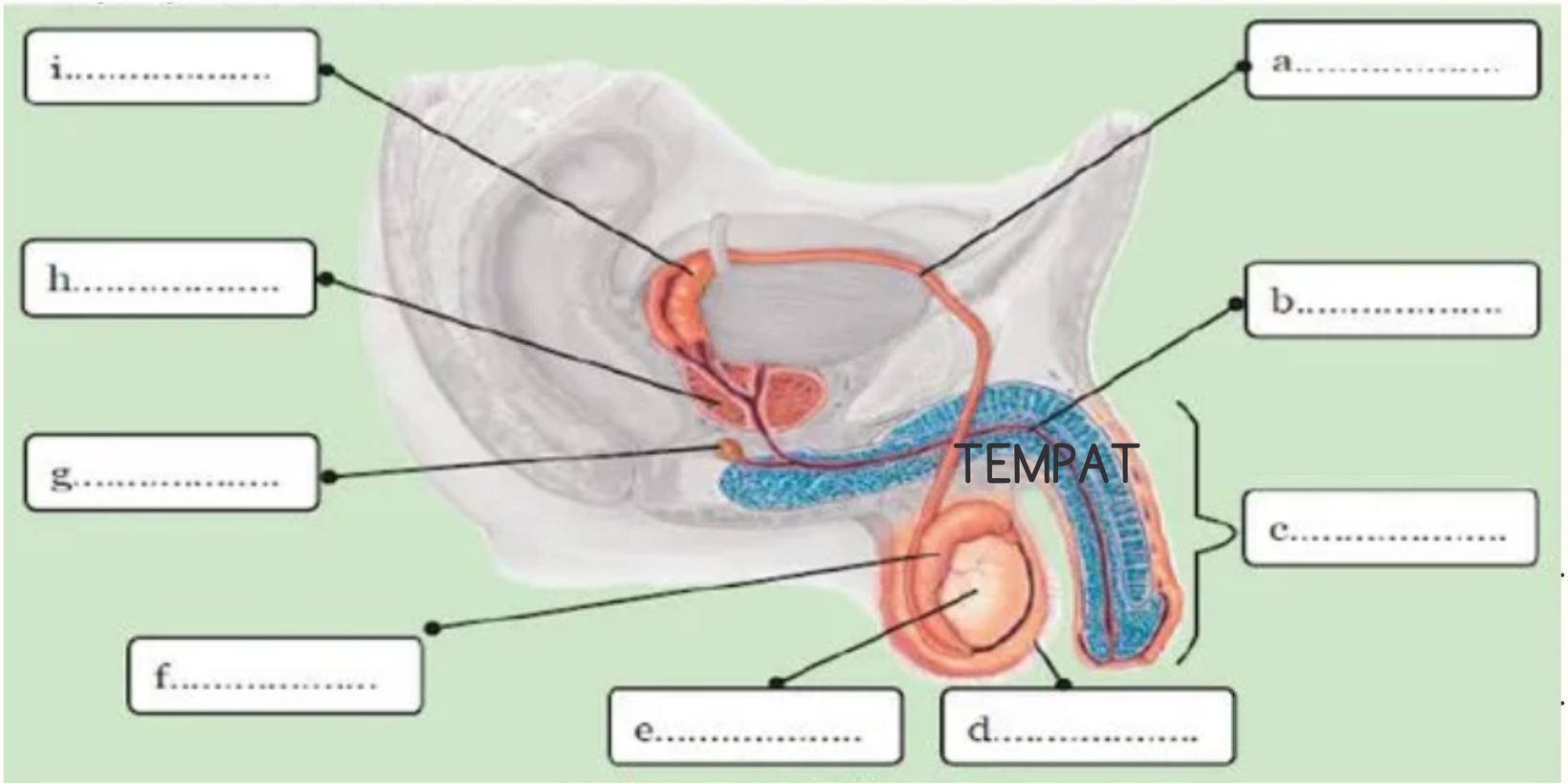

.....

.....

.....

penis	menghasilkan cairan bersifat asam
skrotum	bagian luar sebagai saluran kencing dan saluran sperma
testis	tempat penyimpanan sperma sementara
epididimis	menghubungkan epididimis dan uretra
vas deferens	menghasilkan zat2 yang diperlukan sperma
uretra	menghasilkan cairan basa
vesikula seminalis	saluran kkeluar sperma dan urin
kalenjer prostat	produksi sperma dan hormon testosteron
kalenjer cowper	menjaga suhu testis

tugas 4

Pasangkan nam alat reproduksi dengan fungsinya

tugas 1

nyanyikan lagu berikut :

rasa sayange rasa
sayang sayange
eh lihat dari jauh
rasa sayang sayange

tugas 2

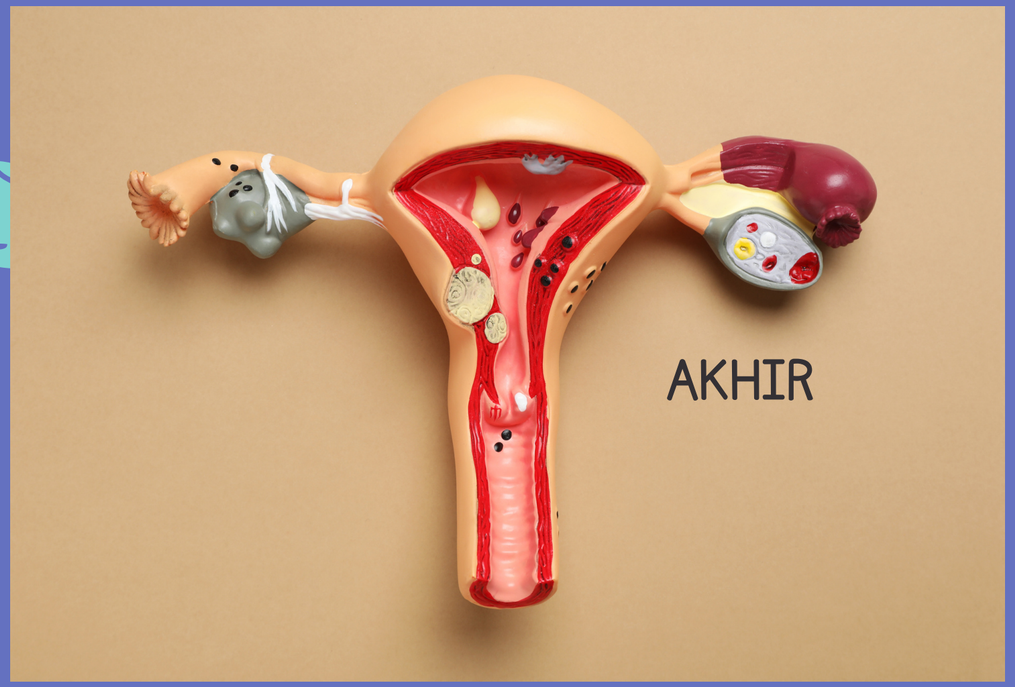

TULISKAN ALAT
REPRODUKSI WANITA
DARI DALAM KELUAR

tugas 3

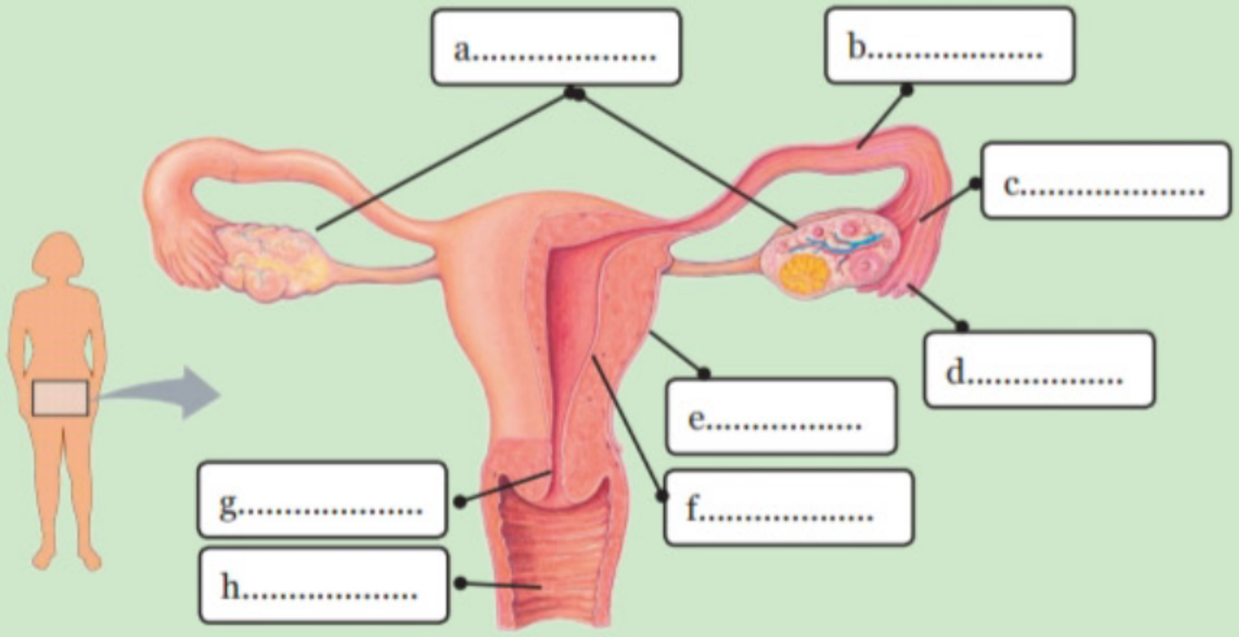

identifikasikan alat reproduksi berikut

Sumber: Campbell *et al.* 2008

Gambar 1.6 Organ-Organ Penyusun Sistem Reproduksi pada Perempuan

TUGAS 4

PASANGKAN ALAT REPRODUKSI DAN FUNGSINYA

Ovarium
Saluran telur (*Tuba fallopii*/ Oviduk)
Infundibulum
Rahim (*uterus*)
Endometrium
Serviks
Vagina
Fimbriae

Saluran dengan panjang ±10 cm yang menghubungkan ovarium dengan rahim (uterus).

Struktur yang berbentuk seperti corong dan merupakan ujung dari *tuba fallopii*.

Struktur seperti buah pir yang berfungsi sebagai tempat berkembangnya janin selama kehamilan.

Lapisan yang membatasi rongga rahim dan meluruh saat menstruasi.

Struktur berbentuk seperti telur, berjumlah dua buah, terletak di samping kanan dan kiri rahim (*uterus*) dan berfungsi menghasilkan sel telur (ovum).

Struktur rahim bagian bawah yang menyempit dan membuka ke arah vagina.

Struktur berjumbai seperti jari-jemari yang berfungsi menangkap sel telur.

Saluran yang menghubungkan lingkungan luar dengan rahim, saluran mengalirnya darah menstruasi, dan saluran keluarnya bayi.

tugas 1

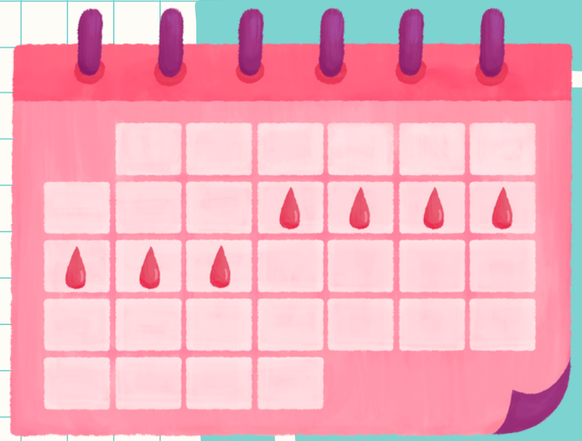

TEPUK PRAMUKA 3 KALI

tugas 2

TULISKAN FASE MENSTRUASI YANG TERJADI

well done!

GOOD JOB!!

tugas 3

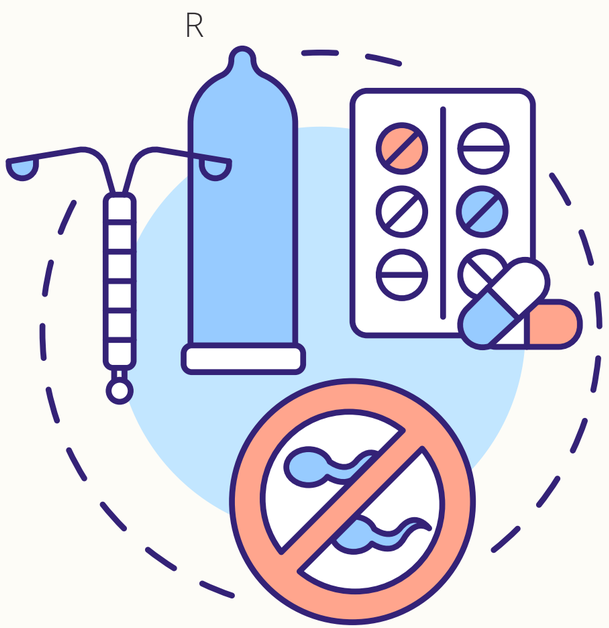

tuliskan alat kontrasepsi yang digunakan untuk mencegah kehamilan

tugas 4

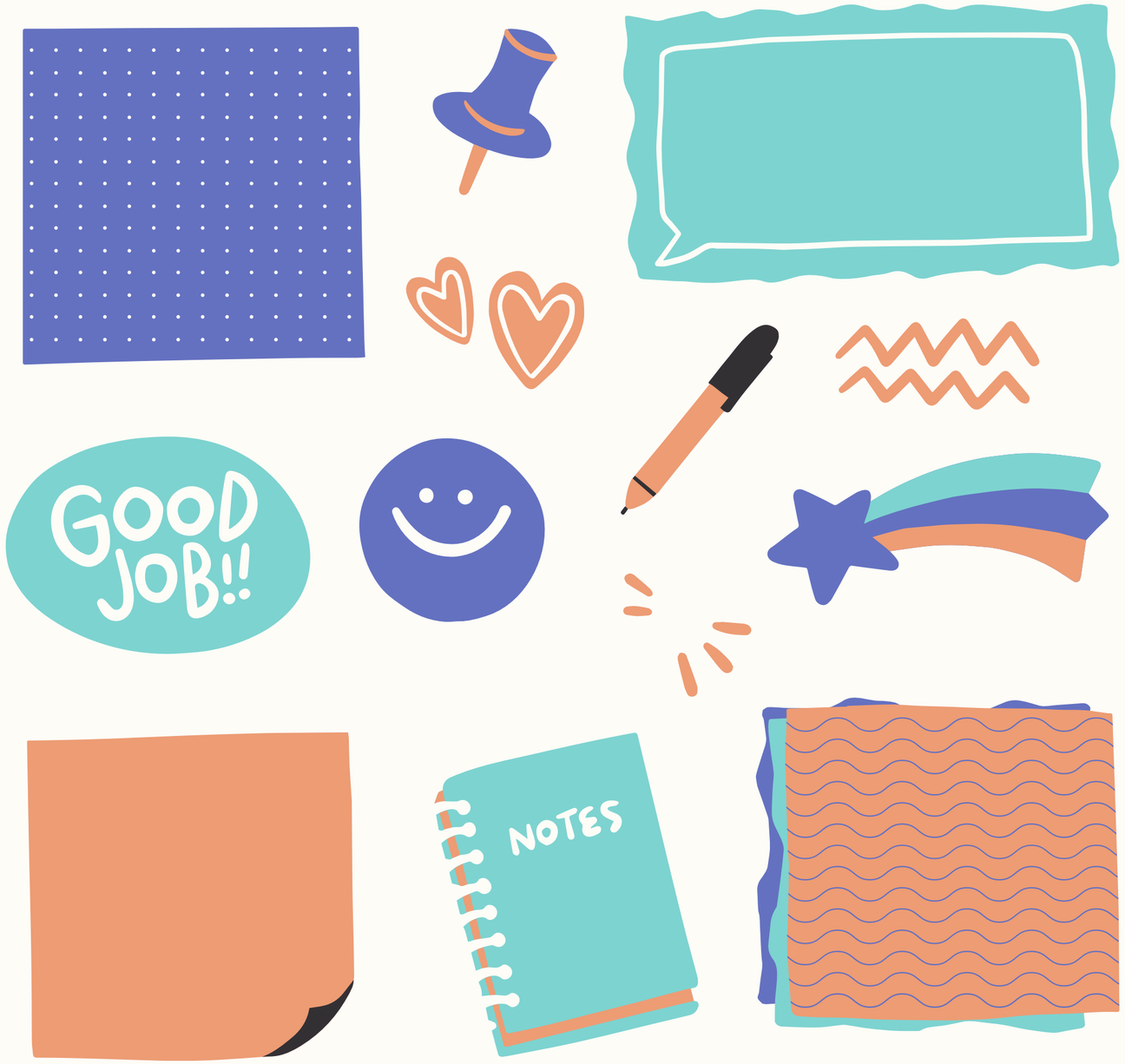

bagaimana sistem kerja alat kontrasepsi untuk mencegah kehamilan dan penularan penyakit

tugas 1

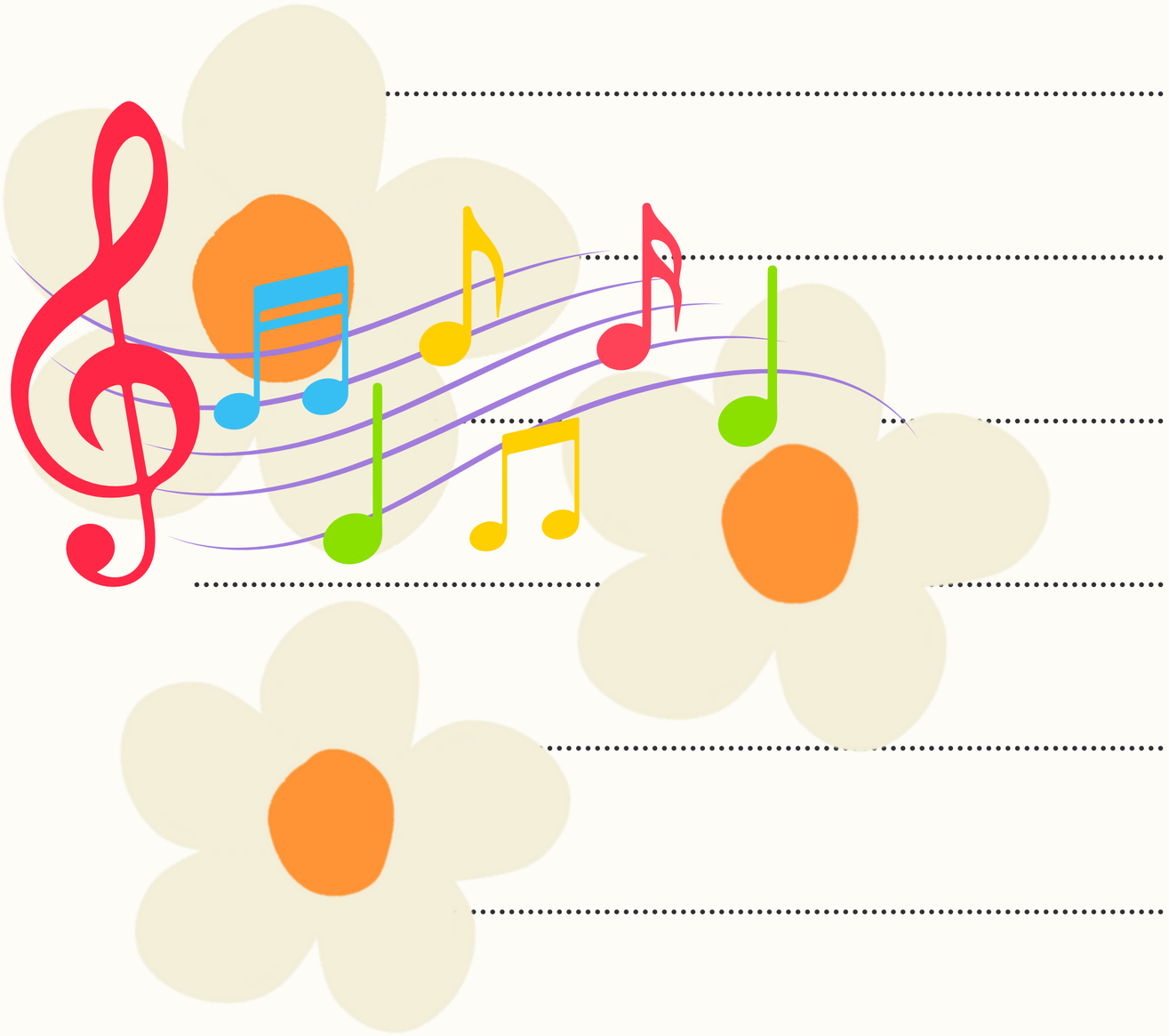

bacakan pantun berikut ini

BERAKIT RAKIT KE HULU
BRENANG RENANG KE TEPIAN
BELAJAR OPTIMAL DAHULU
UNTUK MENGGAPAI CITA MASA
DEPAN

TUGAS 2

TULISKAN NILAI MANFAAT MENJAGA KESEHATAN ALAT REPRODUKSI

TUGAS 3

IDENTIFIKASI JENIS PENYAKIT PADA SISTEM REPRODUKSI YANG DISEBABKAN OLEH VIRUS DAN BAKTERI

TUGAS 4

CARA MENCEGAH PENYAKIT PADA SISTEM REPRODUKSI